Le compte est bon !

1 **a) Entoure les éléments en paquets de 10.**
b) Complète les égalités.

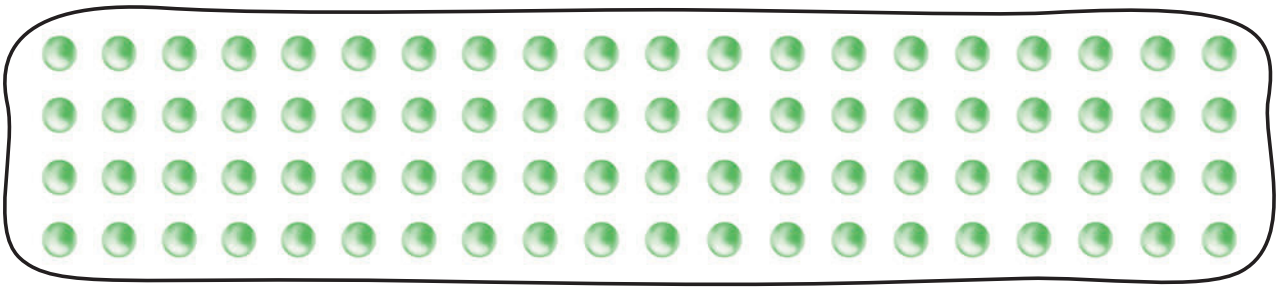

☐ paquets de 10 billes = ☐ billes

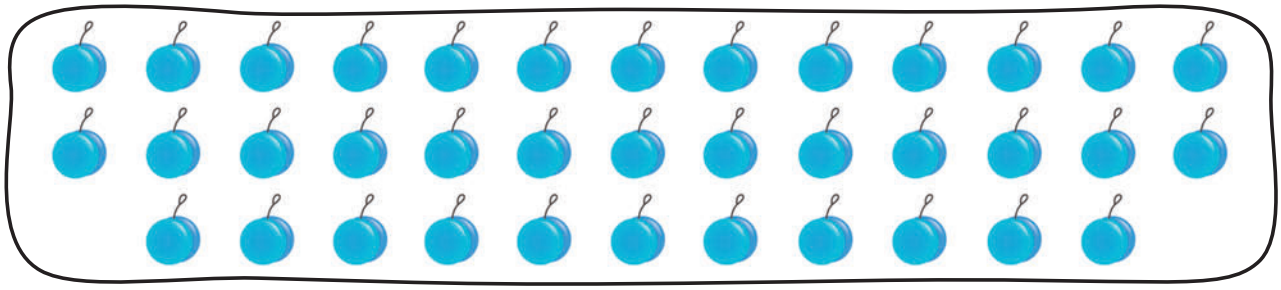

☐ paquets de 10 yoyos + ☐ yoyos = ☐ yoyos

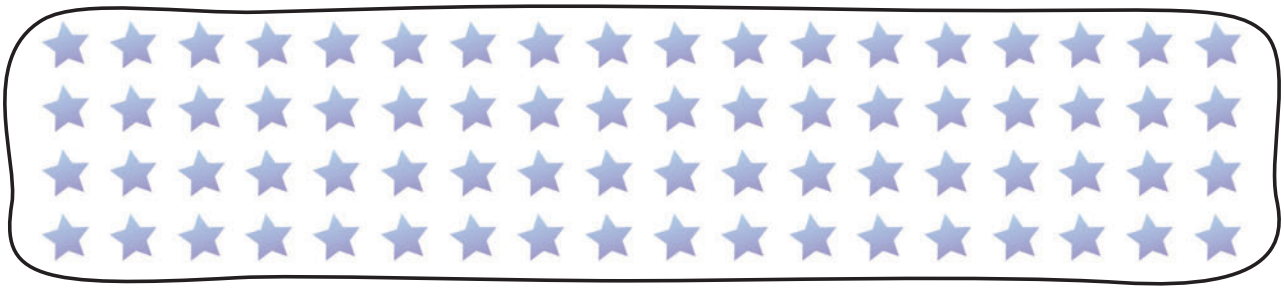

☐ paquets de 10 étoiles + ☐ étoiles = ☐ étoiles

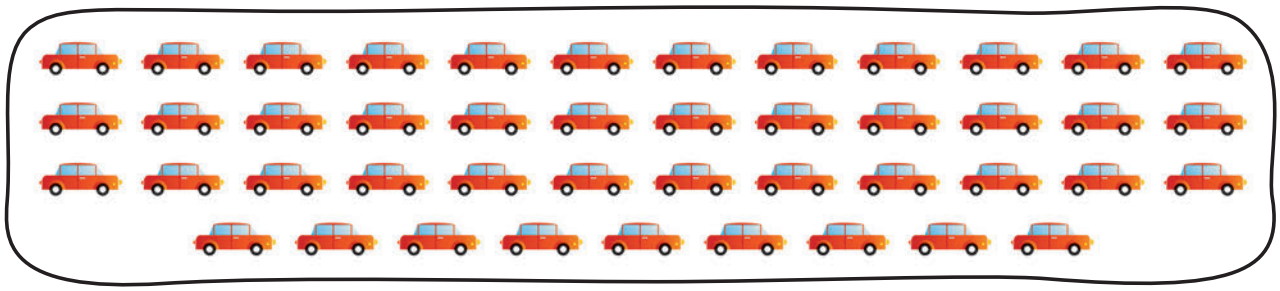

☐ paquets de 10 voitures + ☐ voitures = ☐ voitures

© ERPI Reproduction interdite

2 Pousse-Mine et ses amis construisent des tours de 10 blocs. Aide-les à compter leurs blocs.

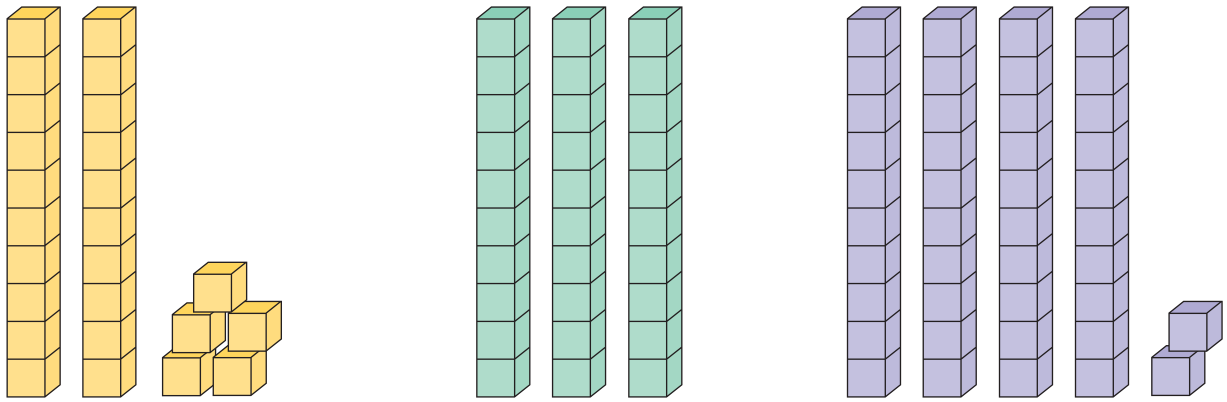

J'ai ☐ blocs.

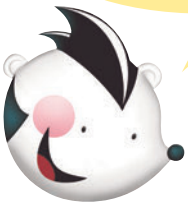

J'ai ☐ blocs.

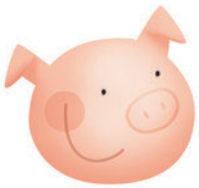

J'ai ☐ blocs.

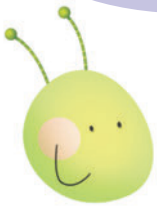

3 Construis des tours de 10 blocs. Suis les consignes de Pousse-Mine et de Lili.

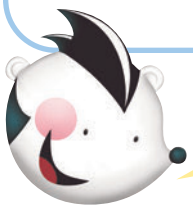

Il doit y avoir 24 blocs dans ton dessin.

Il doit y avoir 46 blocs dans ton dessin.

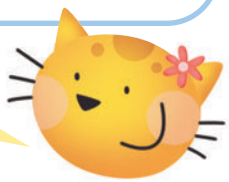

© ERPI Reproduction interdite